2024年度学校推薦型選抜試験問題

適性能力試験

注　意　事　項

1　科目の「英語」「数学」「国語」の順に１冊の問題冊子となっている。「英語」の解答番号は 1 ～ 15 である。「数学」の解答番号は 16 ～ 27 である。「国語」の解答番号は 16 ～ 30 である。「国語」は本冊子の裏から始まる。問題冊子の白紙・空白の部分は計算・下書きに使用してよい。

2　別に解答用紙が１枚ある。受験番号欄に受験番号５桁を記入し，マーク欄の該当するところをマークしなさい。

氏名を記入してはならない。なお，記入した受験番号やマークが誤っている場合および無記入の場合は，**当該科目の試験が無効**となる。

（例）

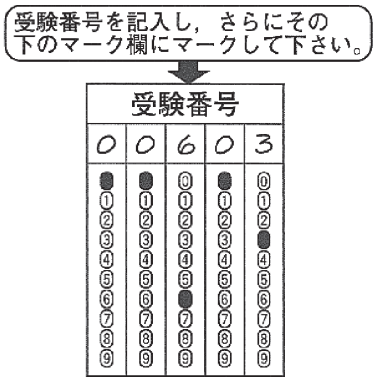

3　「英語」は必ず解答しなさい。「国語」と「数学」のどちらか１科目を選択して，解答しなさい。解答用紙に解答する科目名を記入し，**適性能力試験の欄の**科目コードのみにマークしなさい。なお、記入した科目名とマークが異なっている場合，２つ以上マークした場合，および無記入の場合は，**当該科目の試験が無効**となる。

「英語・国語」を選択する場合

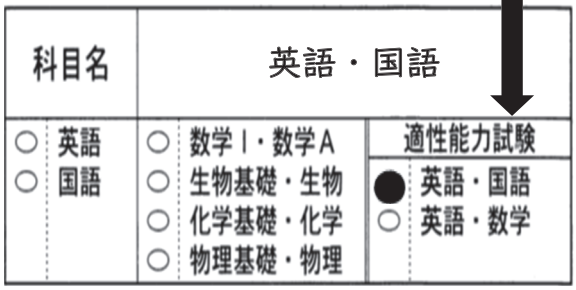

「英語・数学」を選択する場合

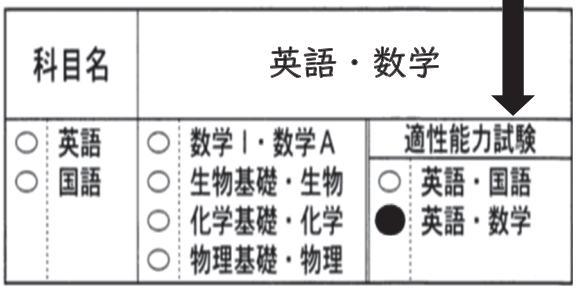

注意事項の続きは本冊子の裏にあります。

英　語

設問は問１～問９まである

解答番号は　1　～　15　である

1　次の英文を読み，あとの問いに答えなさい。

A study by Japanese universities found that children associate the traits of kindness and intelligence with traditional gender stereotypes of femininity and masculinity from preschool age to early elementary school.

The findings, published early this month in the journal Scientific Reports, looked at 565 Japanese boys and girls and discovered that girls start believing when they are age 4 that they are nicer than boys, while more（　1　）believe they are comparatively smarter by the time they turn 7.

The researchers, whose report was published online on Oct. 11, sought to discover the origin of stereotypes in Japan, which the World Economic Forum this year placed 116th out of 146 countries in its gender gap report.

The authors noted that fixed gender roles foster and entrench[1] gender disparities[2]. That starts at a young age, with children steered[3] toward certain types of classes, which later affects their (ア) occupations as adults. An example is the field of science, where（　2　）women work than men.

In the study, researchers from (イ) institutions including Kyoto University told the group of children hypothetical[4] stories of adults and children displaying "nice" or "smart" traits. Using photos and stick figures[5] of both genders, the children were asked to choose the gender they associated with each of those characteristics.

More than 70% of girls from all age groups〔A〕[a female trait / as / kindness / saw].

（出典　KYODO NEWS, Oct 30, 2022（共同通信配信））

（注）

entrench[1]	確かなものにする
disparities[2]	格差
steered[3]	誘導されて
hypothetical[4]	仮定の
stick figures[5]	棒線画

問 1．空所（　1　），（　2　）に入れるのに最も適切なものを，それぞれａ～ｄから一つずつ選び，記号で答えなさい。

（　1　）［ 1 ］

ａ．adults　　ｂ．boys　　ｃ．children　　ｄ．girls

（　2　）［ 2 ］

ａ．fewer　　ｂ．little　　ｃ．many　　ｄ．more

問 2．次の(1)，(2)について，本文の内容と一致するように，空所に入れるのに最も適切なものを，それぞれａ～ｄから一つずつ選び，記号で答えなさい。

(1)　Children start connecting kindness and cleverness to gender stereotypes when they are（　　）．［ 3 ］

ａ．at home　　ｂ．born　　ｃ．grown-up　　ｄ．young

(2)　The authors looked for the（　　）of fixed gender roles in Japan.［ 4 ］

ａ．advantage　　ｂ．future　　ｃ．origin　　ｄ．uniqueness

問 3．下線部(ア)，(イ)とほぼ同じ意味を表すものを，それぞれａ～ｄから一つずつ選び，記号で答えなさい。

(ア)　occupations［ 5 ］

ａ．ages　　ｂ．hobbies　　ｃ．ideas　　ｄ．jobs

(イ)　institutions［ 6 ］

ａ．areas　　ｂ．communities　　ｃ．industries　　ｄ．organizations

問 4．〔A〕の［　］の中の語（句）を「すべての年齢層の女の子のうち70％以上が，優しさが女性の特性であるとみなしていた」という意味になるように並べ替えた場合，並べ替えた後の［　］の中の語（句）で前から２番目にくるのは何か，ａ～ｄから一つ選び，記号で答えなさい。［ 7 ］

ａ．a female trait　　ｂ．as　　ｃ．kindness　　ｄ．saw

2　次の英文を読み，あとの問いに答えなさい。

（出典　TIME for Kids | Waste Not）

問 5．空所（　1　），（　2　）に入れるのに最も適切なものを，それぞれａ～ｄから一つずつ選び，記号で答えなさい。

（　1　） 8

ａ．less often　　ｂ．longer　　ｃ．more often　　ｄ．shorter

（　2　） 9

ａ．For some reason　　ｂ．Nevertheless

ｃ．On the contrary　　ｄ．That's why

問 6．次の(1)，(2)について，本文の内容と一致するように，空所に入れるのに最も適切なものを，それぞれａ～ｄから一つずつ選び，記号で答えなさい。

(1)　Schools have reduced food waste by setting lunch time after recess because kids are（　　）after a lot of play. 10

ａ．bored　　ｂ．full　　ｃ．hungry　　ｄ．tired

(2)　The government has designated some food items at school mealtime in order to let children have a（　　）diet. 11

ａ．balanced　　ｂ．happy　　ｃ．monotonous　　ｄ．much

問 7．下線部(ア)，(イ)とほぼ同じ意味を表すものを，それぞれａ～ｄから一つずつ選び，記号で答えなさい。

(ア)　landfill 12

ａ．a huge pile of laundry　　ｂ．a place where waste is buried

ｃ．a precious thing that can be reused　　ｄ．a recycled product

(イ)　a charity 13

ａ．a person who hates to spend money : a very stingy person

ｂ．a person who puts money into something in order to make a profit

ｃ．a large group of soldiers organized to fight battles on land

ｄ．an organization that helps people who are poor, sick, etc

問 8．下線部〔A〕が「シェア・テーブルの上のすべての食べ物が学生が食べるのに安全であることを保証する」という意味になるようにするには（　　）に何を入れればよいか，ａ～ｄから一つ選び，記号で答えなさい。 **14**

ａ．by　　ｂ．for　　ｃ．of　　ｄ．on

問 9．〔B〕の［　］の中の語（句）を「このような方策がオークランドをリーダーにしている」という意味になるように並べ替えた場合，並べ替えた後の［　］の中の語（句）で前から２番目にくるのは何か，ａ～ｄから一つ選び，記号で答えなさい。 **15**

ａ．a leader　　ｂ．have　　ｃ．made　　ｄ．Oakland

数　学

設問は問 10 ～ 問 21 まである

解答番号は 16 ～ 27 である

3．次の問題の［　　］に当てはまる答えを解答群から選び，その記号をマークしなさい。

問10. $x=\dfrac{\sqrt{5}}{\sqrt{2}+\sqrt{3}}$，$y=\dfrac{\sqrt{5}}{\sqrt{2}-\sqrt{3}}$ のとき，x^2+y^2 の値は［16］である。

［16］の解答群

a．20　　b．30　　c．40　　d．50　　e．60

問11. 不等式　$|2x-1|\leqq x+3$ の解は［17］である。

［17］の解答群

a．$x\geqq-\dfrac{2}{3}$　　b．$x\leqq 4$　　c．$-\dfrac{2}{3}\leqq x\leqq 4$

d．$x\leqq\dfrac{2}{3}$　　e．$x\leqq-\dfrac{2}{3}$，$4\leqq x$

問12. 2 次関数のグラフが，3 点（-1，-1），（2，2），（3，-5）を通るとき，その 2 次関数は［18］である。

［18］の解答群

a．$y=x^2-3x-5$　　b．$y=-x^2+2x+2$　　c．$y=-x^2-2x+10$

d．$y=2x^2-5x-8$　　e．$y=-2x^2+3x+4$

問13. m を定数とする。x の 2 次関数 $y=x^2-2mx-m+6$ のグラフと x 軸の正の部分が，異なる 2 点で交わるような m の値の範囲は［19］である。

［19］の解答群

a．$m<-3$　　b．$m>2$　　c．$m<6$　　d．$0<m<6$　　e．$2<m<6$

問14. m を定数とする。x の関数 $y=mx^2-x+m-2$ において，すべての実数 x に対して y の値が負であるような m の値の範囲は［20］である。

［20］の解答群

a．$m<0$　　b．$m<\dfrac{2-\sqrt{5}}{2}$　　c．$m>\dfrac{2+\sqrt{5}}{2}$

d．$\dfrac{2-\sqrt{5}}{2}<m<\dfrac{2+\sqrt{5}}{2}$　　e．$m<\dfrac{2-\sqrt{5}}{2}$，$\dfrac{2+\sqrt{5}}{2}<m$

問15. $0^\circ \leqq \theta \leqq 90^\circ$ のとき，$\sin 165^\circ = \sin\theta$ を満たすような θ の値は $\boxed{21}$ である。

$\boxed{21}$ の解答群

a．15°　　b．25°　　c．35°　　d．45°　　e．55°

問16. △ABC において，AB＝6，BC＝7，CA＝8 である。このとき，△ABC の面積は $\boxed{22}$ である。

$\boxed{22}$ の解答群

a．$\dfrac{21\sqrt{3}}{4}$　　b．$\dfrac{21\sqrt{15}}{4}$　　c．$\dfrac{21\sqrt{3}}{2}$　　d．$\dfrac{21\sqrt{15}}{2}$　　e．$21\sqrt{3}$

問17.

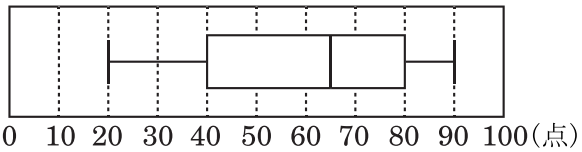

右の図は，問題数 20 問，100 点満点のテストの結果を箱ひげ図にまとめたものである。ただし，各問題は，正答は 5 点，正答以外は 0 点で採点している。

データの個数が 8 のとき，平均値は $\boxed{23}$ 点である。

$\boxed{23}$ の解答群

a．40　　b．55　　c．60　　d．65　　e．70

問18. 次のデータは，あるクラスの生徒 10 人の小テストの結果である。

1，3，5，6，6，6，7，8，8，10（点）

このデータの標準偏差は $\boxed{24}$ 点である。

$\boxed{24}$ の解答群

a．0.6　　b．$\sqrt{6}$　　c．$\sqrt{10}$　　d．6　　e．36

問19. 男子 3 人と女子 3 人が 6 人用の丸テーブルのまわりに座るとき，男女が交互に座る確率は $\boxed{25}$ である。

$\boxed{25}$ の解答群

a．$\dfrac{1}{60}$　　b．$\dfrac{1}{30}$　　c．$\dfrac{1}{20}$　　d．$\dfrac{1}{10}$　　e．$\dfrac{3}{10}$

問20. A，B の 2 チームが試合をくり返し行い，先に 4 勝したチームを優勝とする。3 回試合を行って A が 2 勝 1 敗であるとき，このあと A が優勝する確率は $\boxed{\ 26\ }$ である。ただし，それぞれの試合で A が B に勝つ確率はつねに一定で $\frac{3}{5}$ とし，引き分けはないものとする。

$\boxed{\ 26\ }$ の解答群

a．$\frac{108}{625}$　　b．$\frac{216}{625}$　　c．$\frac{429}{625}$　　d．$\frac{486}{625}$　　e．$\frac{513}{625}$

問21. △ABC において，辺 BC を 1：4 に外分する点を P，辺 AB を 2：3 に内分する点を Q とする。直線 PQ と辺 CA との交点を R とするとき，AR：RC は $\boxed{\ 27\ }$ である。

$\boxed{\ 27\ }$ の解答群

a．1：6　　b．3：8　　c．6：1　　d．8：3　　e．9：2

問18. 本文の内容に合致するものを、次のａ～ｅの中から一つ選びなさい。 **30**

ａ. ことばは元来「声」として身体から生みだされたもので、「手」や「皮膚」と同じく身体の感覚を通じて他者や環境に対して直接働きかける機能をもっているものであり、その本質は意味記号としての機能にあるわけではない。

ｂ. ことばはイメージや意味といった無形のものをつかみとるための「手」としての機能や、身体の内外を区分するための「皮膚」としての機能をもつ点で、「斧」などとは異なる意味での「道具」であると定義づけることができる。

ｃ. ことばは「道具」としての特質を備えているものの、自然環境にある無機物からつくられた道具とは異なり、むしろ「手」や「皮膚」といった身体がもつ有機的な機能を果たすものだという点で、「道具」ということはできない。

ｄ. ことばは物理的な作用をもつものではないが、抽象的な物事をさまざまに扱う機能をもち、さらに身体から生みだされ、自他をつなぐ感覚器官としての機能をもつことからも、身体的な「道具」というべき特質をもつといえる。

ｅ. 「はじめにことばあり」という聖書の一節が暗示するとおり、ことばは自然の一部を加工して生みだされたものであるが、身体の内外を微妙なセンサーとしてつなぐ働きによって、文字通りに身体を動かすことができる不思議さをもつ。

問17. 空欄 Ⅰ ～ Ⅲ に入る言葉として最も適当なものを、次の各群のa～eの中からそれぞれ一つずつ選びなさい。

Ⅰ 27

a. 現象
b. 物体
c. 身体
d. 自然
e. 器具

Ⅱ 28

a. 物理性
b. 抽象性
c. 感受性
d. 道具性
e. 精神性

Ⅲ 29

a. 道具
b. 現象
c. 機能
d. 目的
e. 素材

問16. 傍線部X・Yの意味として最も適当なものを、次の各群のa～eの中からそれぞれ一つずつ選びなさい。

X いささか

25

a. すこしばかり
b. 強いていうなら
c. さしあたり
d. あまりにも
e. おしなべて

Y メディア

26

a. 作用するもの
b. 広く行き渡るもの
c. 力のみなもととなるもの
d. 変化を与えるもの
e. なかだちとなるもの

問15. 傍線部（ア）・（イ）に該当する漢字を含むものを、次の各群のa～eの中からそれぞれ一つずつ選びなさい。

（ア）トクチョウ

23

a. 天候悪化のヨチョウが見られる
b. 相手のチョウハツに乗ってしまう
c. 国民から税をチョウシュウする
d. チョウカイ処分の対象になる
e. 時代のチョウリュウに乗る

（イ）カンゲン

24

a. ジュンカン型の社会をつくる
b. 優勝旗をヘンカンする
c. カンセン道路が開通する
d. 活動の方針をテンカンする
e. 豊かなイメージをカンキする

人間という動物は、声をそなえた身体によって、もうひとつの「手」を得た。この手は、物体としての斧をつかむことはできないが、「イメージ」のように、あるいは「意味」のように、形がなくてさわれないものをつかむことができる。あるいは、それを動かせる。つかんで、相手に渡すことができる。「定義」や「概念」のように、抽象的なものをつかんで、組み立てたり分解したりすることができる。不思議だが便利な道具だといえる所以(ゆえん)である。

見えない「手」の比喩は、力の［Ⅱ］に重きを置いた表現だ。これに対して、［Ⅲ］である身体性をもっと強調してみることも可能である。

そのとき、ことばは、見えないもうひとつの「皮膚」である。

皮膚という膜は、身体の内側と外側とを分ける。

分けるだけではない。皮膚は感覚をそなえたインターフェースである。

ひとはこの柔らかい膜の外側に広がる世界を「環境」と呼び、内側を「自分」の領域だと感じている。

身体の内外を区分する以上に、皮膚という膜はまた、内外をつなげる柔らかで敏感なセンサーである。そこに触れ接する外部の物体の、温かさや冷たさを見分ける。何らかの物体が皮膚を圧する。たとえば、その物体が他者の手であるならば、その強弱の意味を、ひとは押さえ込まれて傷つくほどの痛さや、手当てや愛撫(あいぶ)のやさしさとして感じることができる。

現実の皮膚と同じように、「ことば」という透明なもうひとつの皮膚も、敏感に働き、その柔らかさにおいて機能する。そこに触れる「ことば」の温度や動きを、意味を担う刺激として受け止める。現実の皮膚よりも、もっと複雑かつさらに微妙に、意味の強弱や動きや肌ざわりを明確に感じ分けることができる。それゆえに、深く傷ついたり、その温かさに安らいだり、意図を思いわずらったり、心を動かされたりする。

「ことば」が質量もエネルギーもない現象でありながら、まさに相手や自分の身体を動かすことができるのは、それがセンサーであり、皮膚として機能するからである。感動という表現は、文字通り感じて動かされると書く。あるスピーチを聞いて、ある詩を読んで、感動したという時、ひとは、ことばに触れて震え、身体が感じて、ことばを皮膚とする自分が動かされたことを表しているのである。

（出典　佐藤健二『ケータイ化する日本語』による）

＊　プロメテウス――ギリシャ神話で、神の火を盗んで人間に与えたとされる巨人。

4　次の文章を読んで後の問いに答えなさい。

何らかの目的のために利用され使われる、あるいは何かを生みだすために使われる――そうした機能に光をあてるならば、ことばは間違いなく、道具と表現するにふさわしい力を持つ。

ただし「ことば」はそれ自体が現象であり、物体ではない。

それゆえ物体である道具とは、その生まれかたや使われかたが、（ア）トクチョウ的と言ってよいほどに異なっている。

この道具の誕生は、人間の社会にとって、まことに大きなできごとであった。

はじめにことばあり、ことばは神とともにあり、という聖書の一節を、しかし＊プロメテウスの「火」の神話的起源のように、創造主である神がことばをも与えてくれたとだけ説明するのは、Xいささかロマン主義の夢想が強すぎる。冷静かつ世俗的に論ずるならば、ことばもまた、明らかに人間がつくりあげたものである。しかも外の環境である自然の一部を人間が切り取って、加工して作った物体でない。木と石や鉄とを組み合わせてできた「斧（おの）」のような物質性はもたない。つまり、道具として使うことができる［　I　］、Yメディアとしての役割を果たす現象の最初の形態が、この聖書の暗示的な表現にあらわれている。

「太初（はじめ）」にあらわれた「ことば」は、間違いなく「声」であっただろう。そして「声」は、人間の身体の内なる振動である。人間の身体それ自体を素材にして生みだされた道具だという点が、まず他のすべての器具と違う、特質の第一である。

ことばとしての声は、身体それ自体を素材に、身体自身が生みだした。その起源を、またまた「脳」の突然の進化に（イ）カンゲンしてしまうと、ことばの力に不可欠の固有性を見あやまる。ことばは、脳という超越的な創造性を持つ一種の「神」が、独立して思いのままに制定し、独自の意味を書き込んで発行したものではないからである。

つまりことばの本質は、脳がつくって通用させた「意味記号」というところにはない。意味記号としての特質は、脳がその個体的な意思においてつくりだしたものではなく、身体的で、しかも対人的な「声」という行動のなかから、現象として社会的に立ちあがってきたものである。

「社会的」については、次節で論ずる。

だからここでは、「身体的」な道具であるという含意とイメージとを、明確さを失わないていどに拡張しておこう。

人間のことばは、じつは見えないもうひとつの「手」である。

問題は裏面に続きます

問13. 空欄 Ⅰ に入る言葉として最も適当なものを、次のａ～ｅの中から一つ選びなさい。 **21**

Ⅰ

ａ. 個々の患者が経験する「病い」の「意味」を表すことはない

ｂ. 個々の患者にとって「意味」をもつことはないかもしれない

ｃ. 個々の患者の病状を正確に示すものであるとはかぎらない

ｄ. 個々の患者にとってその都度「意味」を帯びることはある

ｅ. 個々の患者にとっての「意味」を定量的に表すことはできる

問14. 本文の内容に合致するものを、次のａ～ｅの中から一つ選びなさい。 **22**

ａ. 数量的データに基づく科学的・医学的なアプローチで患者の病状を把握するのではなく、患者が「病い」をどのような方向性で経験しているのかを深く理解することこそが理想的な医療ケアを実現するための唯一の方法である。

ｂ. 患者にとって「病い」がどのような意味を帯びて経験されるのかはさまざまであり、そのすべてに適切に対応するためには、あらゆるケースに対して一律に対応できるトータルな医療ケア体制を整えておく必要がある。

ｃ. 患者の「病い」を数量的データに基づいて捉えるとともに、個々の患者の状況や考え方などによってさまざまに異なりを帯びてくるその意味経験を理解しようとする姿勢をもつことで、初めてトータルな医療ケアが可能となる。

ｄ. 患者が経験する「病い」は決して数量化して捉えることのできないものであって、個々の患者の「病い」に正確な診断を下すためには、個々の患者によって異なる「病い」の意味経験を個別に理解することが不可欠となってくる。

ｅ. それぞれの患者がもつことになる意味経験は、どのような「病い」にかかったかによって決定されるが、数量的データによるのではなく、患者本人に寄り添うことによってその意味経験を捉えることが本当の医療ケアにつながる。

問11. 傍線部X・Yの意味として最も適当なものを、次の各群のa～eの中からそれぞれ一つずつ選びなさい。

X エビデンス 18

a. 根拠
b. 数値
c. 理論
d. 知見
e. 論理

Y 思いを致し 19

a. 落ち着いて考え
b. 深く顧み
c. 思いを決し
d. 気持ちを集中し
e. 心を向け

問12. 傍線部Zの対義語として最も適当なものを、次のa～eの中から一つ選びなさい。

Z 20

a. 多様
b. 特殊
c. 広範
d. 恣意
e. 希少

問10. 傍線部（ア）・（イ）に該当する漢字を含むものを、次の各群のa～eの中からそれぞれ一つずつ選びなさい。

（ア）フヘン 16

a. 諸国をヘンレキする
b. 辞書のヘンシュウを行う
c. 歴史のヘンセンをたどる
d. ヘンキョウな思考に凝り固まる
e. コウダイムヘンな大地に立つ

（イ）サマタげられ 17

a. 流行性カンボウにかかる
b. 進路をボウガイされる
c. 再発のボウシに努める
d. おおいにシツボウする
e. ボウダイな数にのぼる

る老人を見て、思わず手を差し伸べた）、ある方向への動きが促進されたり（例：本書の内容は自分の仕事にとって意味があった）、逆に(イ)サマタげられたり（例：重い疾患によって、趣味であり生きがいでもある海外旅行に行けなくなった）、方向がまったく見失われたりする（例：あなたが何を言いたいのか意味が分からない／故郷が津波に襲われ、そのあまりに悲惨な光景を前に、立ち竦むしかなかった）、そのような方向性である。これらは、例を見れば明らかなように、たんに心理的な事象ではなく、心理面と身体面とにまたがって経験される方向性である。

しかも、注意しなければならないのは、これらの「意味」ないし方向性は個々人によって、その人が何を大事にし、どのようにそれまで生きてきたか等に応じて、様々に異なって経験されうるということである。「疾患」も人によって、その人が何を大事にし、それまでどのように生きてきたか等によって異なる「意味」を帯びた「病い」として経験される。＊先に述べた物作りの職人は、物作りが仕事であり生きがいでもある一番大事なものであったがゆえに、末期腎不全という「疾患」を、透析のために十分な時間がとれなくなり、また手の感覚も鈍ってしまって、仕事であり生きがいでもある物作りが思うようにできず、とても辛い「病い」として経験していた。したがって、末期腎不全の患者に対して、「末期腎不全患者というものはZ一般に、腎疾患をこのような意味合いで受けとめるものだ」というような一般的な理解の仕方はできないわけである。

このような意味経験は、自然科学的・医学的なものの見方や数学的統計的なものの見方では決して捉えることができない。「病い」の意味は数量化されないのである。無論、何らかの検査データ（数値）が［　I　］。疾患が深刻であればあるほど、検査の数量的データに患者は一喜一憂するものであろう。しかし、データが帯びる「意味」そのものは数量化されないことに注意しなければならない。この、決して数量化されることのない、数量的には捉えられない「病い」の意味――これを受けとめることによってこそ、患者をトータルにみることができ、十分な医療ケアは展開されうる。患者を医学的視点で見るだけでなく、まさに「病い」の意味経験を理解しようとする姿勢が重要なのである。

（出典　榊原哲也『医療ケアを問いなおす』による。出題の都合上、一部中略・改変した箇所がある）

＊　先に述べた物作りの職人――末期腎不全と診断された高齢の患者。

3　次の文章を読んで後の問いに答えなさい。

医療や看護の世界において、「科学的根拠に基づいた医療（evidence-based medicine:EBM）」や「科学的根拠に基づいた看護（evidence-based nursing:EBN）」など、「X エビデンス」の重視ということが叫ばれて久しいが、この「エビデンス」も、主として診察や検査や統計によって得られた実証的な数量的データである。医療や看護もこのような検証可能な数量的データに基づいてこそ、真に科学的に「疾患」を捉えることができ、「科学的根拠に基づいた」医療や看護になることができるのであり、それによってこそ、客観性（誰にとっても同じであること）と一般性・（ア）フヘン性（条件さえ同じに設定すれば、いつどこででも再現可能であること）が確保されると考えられているわけである。

無論、このことはもっともなことがらであって、否定されるべきものではない。数量的に捉えられるデータは疾患を特定し診断するのに極めて重要かつ不可欠なものであり、こうしたエビデンスがもし欠けていたら、医療ケアはいわゆる「主観的な」思い込みに基づく危うく怪しいものになってしまうだろう。けれどもここで問わなければならないのは、このような自然科学的（医学的）方法だけで、患者をトータルにみることができるのかどうか、十分な医療ケアができるのかどうか、ということである。

私たちは日常、さまざまな物事を経験し、さまざまな人々に出会っているが、それらはそのつど種々の意味合いを帯びて、経験されたり出会われたりしている。例えば二度目の妊娠は、初めての妊娠とは異なった意味合いで経験されるだろうし、看護師の患者理解も、その患者に接するたびごとに、深められたり変化したりしていくことだろう。二人の人が癌宣告を受けた場合、その受けとめ方、意味合いは、各人のものの見方やそれまでの経験、その人の置かれた状況等に応じて異なりうるだろうし、複数の看護師が同じ患者を理解しようとする場合も、その理解は看護師各々のものの見方やそれまでの経験に応じて微妙な異なりを見せることだろう。

個々の出来事や人々だけではない。私たちが自分の人生を振り返ったり、やがて来る死に Y 思いを致したりするときにも、自分の生や死は、そのつど種々の意味を帯びて、物語られることだろう。

ここで言われている「意味」とは、国語辞典を引けば見出されるような言葉の意味ではない。むしろ、物事を経験したり人々に出会ったりしたときなどに経験されるある種の方向性のことである。より具体的には、ある方向を示されたり（例：重い疾患から奇跡的に回復してこれまでの生き方を見直した／あの人に出会って、これからの人生の方向が定まった）、ある方向へ促されたり（例：苦しそうにうずくまってい

国　語

設問は問 10 ～ 問 18 まである

解答番号は 16 ～ 30 である

注　意　事　項　続　き

4　解答は，解答用紙の解答欄にマークしなさい。マークはHB・Bの鉛筆（シャープペンシル可）で濃くマークしなさい。解答用紙を折ったり曲げたりしてはならない。

例えば［　2　］と表示のある解答番号に対して**c**と解答する場合は，次の（例）のようにマークシートの**2**の**解答欄**の**c**に**マーク**しなさい。

指定欄以外へマークした場合は解答が読み取れなくなる場合があるため，記入しないこと。訂正は，消しゴムできれいに消すこと。

（例）

解答番号	解答欄				
	a	b	c	d	e
1	ⓐ	●	ⓒ	ⓓ	ⓔ
2	ⓐ	ⓑ	●	ⓓ	ⓔ

（マークの仕方）

良い例	悪い例
●	◐ ⊗ ◐ ◐

5　解答時間（60分）は自由に配分してよい。

6　試験終了後には，問題冊子の上に解答用紙を裏返して置きなさい。解答用紙の回収後は監督者の指示に従うこと。

7　問題冊子は持ち帰ること。